I centesimi

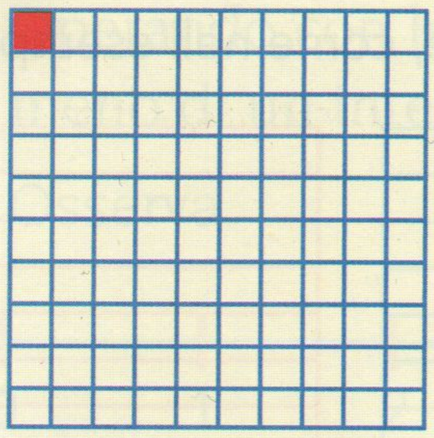

Questa è un'unità in cui è rappresentata la frazione **un centesimo**: $\frac{1}{100}$

$\frac{1}{100} = 0{,}01$

Il simbolo del centesimo è **c**.

Parte intera	Parte decimale	
unità = u	decimi = d	centesimi = c
0	0	1

1

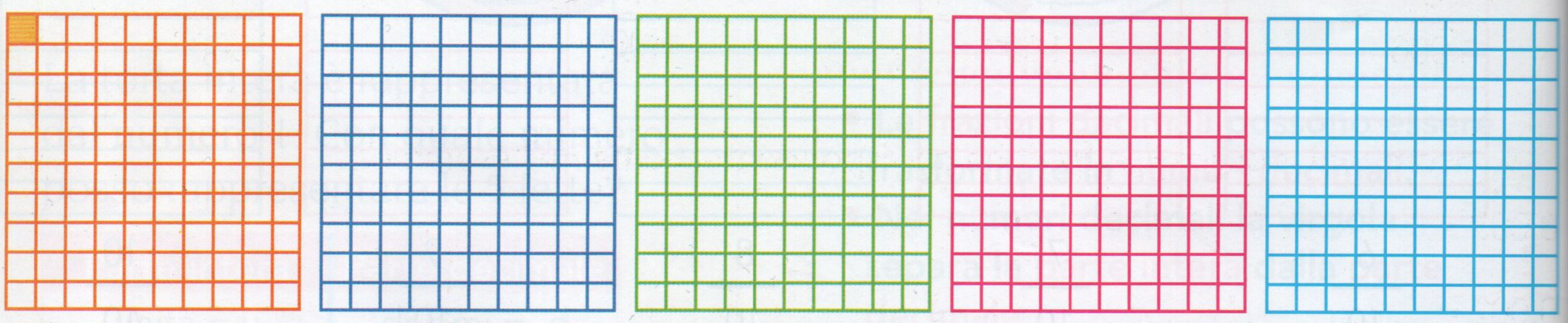

Colora la frazione indicata e scrivi il numero decimale corrispondente, come nell'esempio.

$\frac{1}{100}$	$\frac{4}{100}$	$\frac{9}{100}$	$\frac{8}{100}$	$\frac{3}{100}$
0,01	.....	.....	.....	.....

2

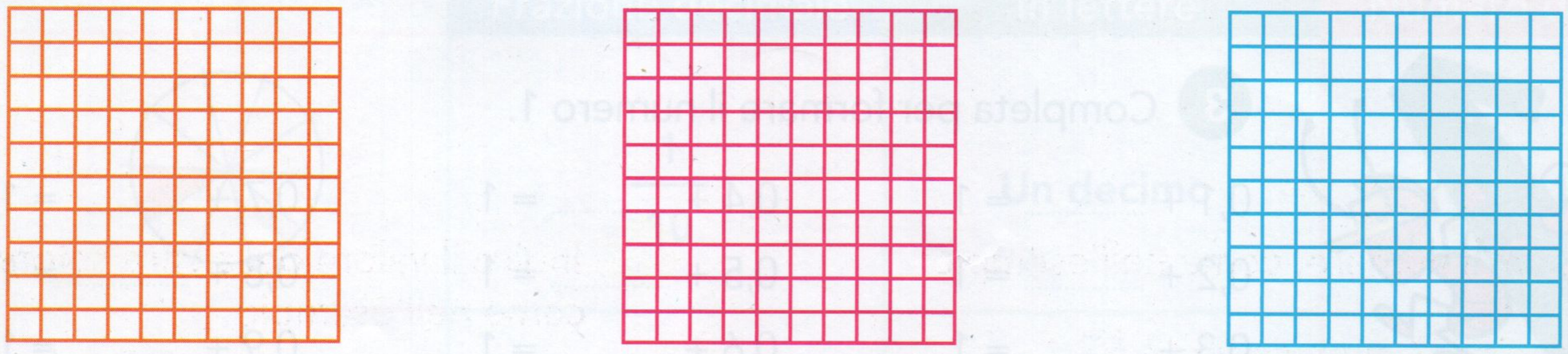

Colora la frazione indicata e rispondi.

$\frac{10}{100}$ Quanti centesimi hai colorato? ..... Quanti decimi? ..... Questa frazione si scrive 0,10

$\frac{30}{100}$ Quanti centesimi hai colorato? ..... Quanti decimi? ..... Questa frazione si scrive .....

$\frac{90}{100}$ Quanti centesimi hai colorato? ..... Quanti decimi? ..... Questa frazione si scrive .....